ディジタル信号処理
（IX）

学術国際情報センター
山口雅浩

E-mail: *yamaguchi.m.aa@m.titech.ac.jp*

Web: *http://guchi.gsic.titech.ac.jp*

8. 離散フーリエ変換

- 離散フーリエ変換（DFT）と連続フーリエ変換はどのような関係にあるか？
- 離散時間フーリエ変換との違いは何か？
- DFTで得られた周波数成分の意味を理解しよう。
- DFTは行列で表現できる
- 「循環推移」「循環畳み込み」とは？
- 連続時間信号を標本化してDFTを行った時に得られる結果の意味。

離散フーリエ変換

Discrete Fourier Transform: DFT

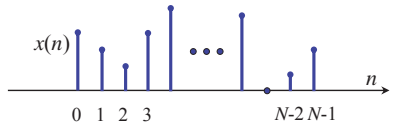

- 離散時間有限区間信号 $x(n)$: $0 \le n < N$ に対して

DFT

$$X(k) = \boldsymbol{DFT}\{x(n)\} = \sum_{n=0}^{N-1} x(n) \cdot e^{-j2\pi nk/N}$$

Inverse DFT

$$x(n) = \boldsymbol{DFT}^{-1}\{X(k)\} = \frac{1}{N}\sum_{k=0}^{N-1} X(k) \cdot e^{j2\pi nk/N}$$

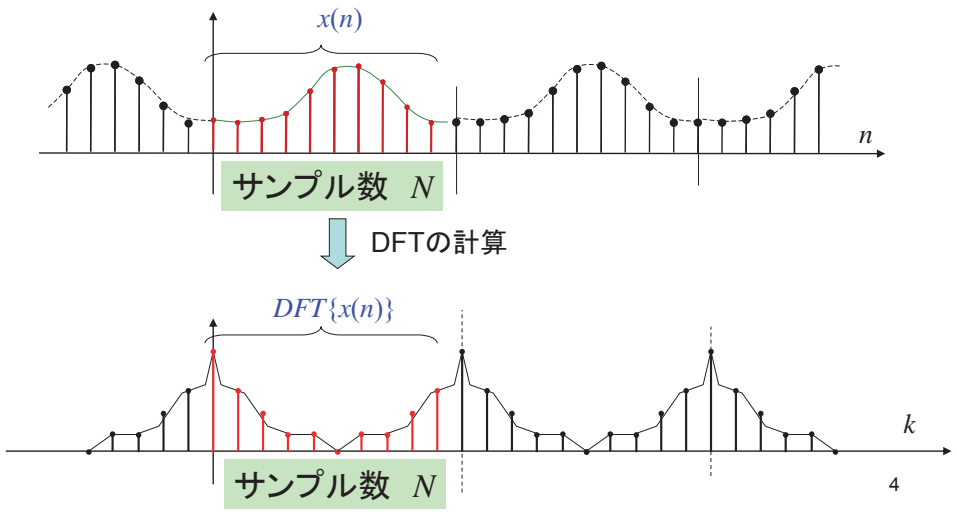

DFTは、離散時間領域で周期関数を仮定している
→　　周波数領域で離散的・周期的となる

周期はどちらも N

■ 離散フーリエ変換では、周波数領域が離散化されている

Remind that ...

- 間隔 T のδ関数列のフーリエ変換： →
  周期 $2\pi / T$ の周期関数
- 周期 T_p の周期関数のフーリエ変換： →
  間隔 $2\pi / T_p$ のδ関数列

連続と離散のフーリエ変換

	時間領域	周波数領域
連続フーリエ変換	連続	連続
離散時間フーリエ変換	離散	連続 周期関数
離散フーリエ変換	離散 周期関数	離散 周期関数

$W_N = e^{-j2\pi/N}$ を用いて表現すると

DFT

$$X(k) = \boldsymbol{DFT}\{x(n)\} = \sum_{n=0}^{N-1} x(n)\cdot e^{-j2\pi nk/N} = \sum_{n=0}^{N-1} x(n)\cdot W_N^{nk}$$

Inverse DFT

$$x(n) = \boldsymbol{DFT^{-1}}\{X(k)\} = \frac{1}{N}\sum_{k=0}^{N-1} X(k)\cdot e^{j2\pi nk/N} = \frac{1}{N}\sum_{k=0}^{N-1} X(k)\cdot W_N^{-nk}$$

※ N点DFT

$k = 0 \ldots 15$ 全ての W_N^{-nk} を見てみよう

$$x(n) = \frac{1}{N}\sum_{k=0}^{N-1} X(k)\cdot W_N^{-nk}$$

$x(n)$ は W_N^{-nk} に $(1/N)\,X(k)$ の重みを付けて足し合わせたもの。

$(1/N)\,X(k)$ は、$x(n)$に W_N^{-nk} の成分がどれだけ含まれているか、を表している。

「基底関数」、「基底ベクトル」とも呼ばれる。

```
x = [0:16];
lx = [0:160];
x10 = [0:10:160];

for n = 0:15
fc = cos( 2*pi*x*n/16 );
fs = sin( 2*pi*x*n/16 );
lc = cos( 2*pi*lx*n/160 );
ls = sin( 2*pi*lx*n/160 );
subplot(16, 2, 2*n+1);
stem(x10, fc,'.' );
hold on;
plot(lx, lc, 'r');
hold off;
axis off;
axis( [0 160 -1 1] );
subplot(16, 2, 2*n+2);
stem(x10, fs,'.' );
hold on;
plot(lx, ls, 'r');
hold off;
axis off;
axis( [0 160 -1 1] );
end
```

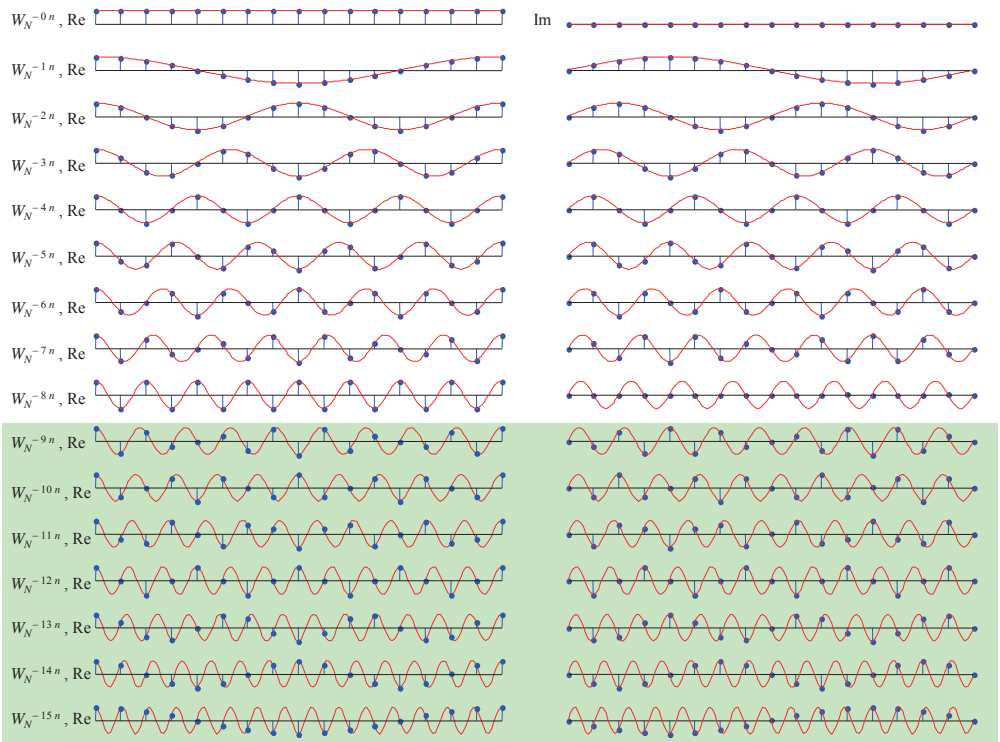

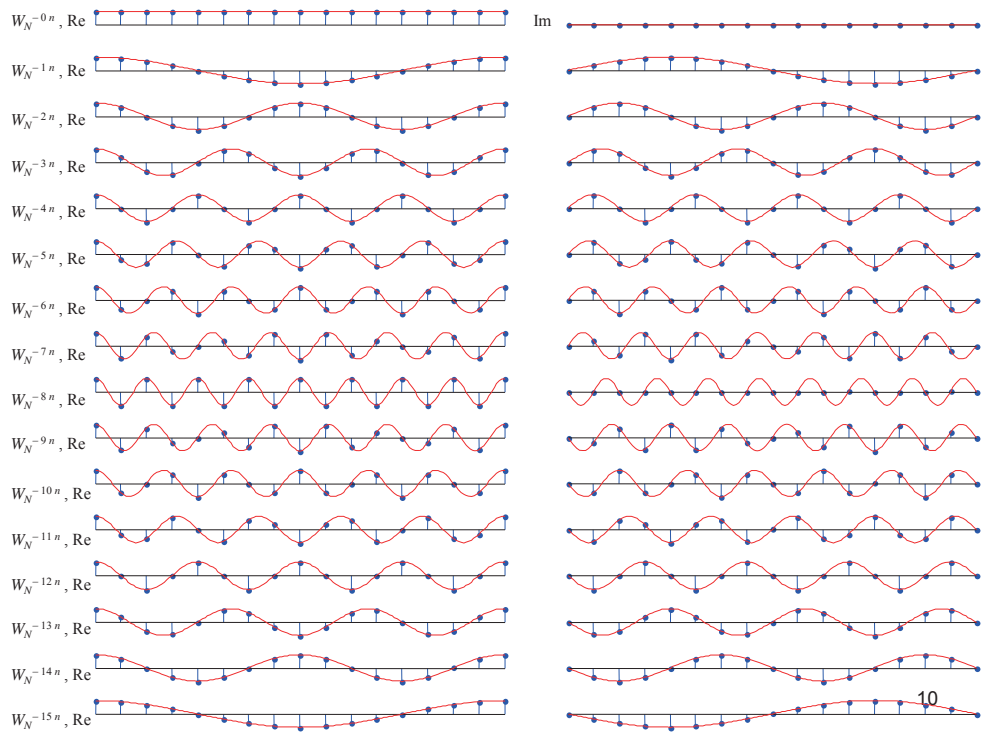

$N = 16$ のときの最高周波数は $k = 8$

- cf. サンプリング定理

$W_N^{-nk} = W_N^{-(n-N)k}$ が成り立つことから、
$k > N/2$ であっても、$|k-N| < N/2$
$N/2$ 未満の負の周波数を表している。

→ $N = 16$ のとき、 $k > 8$ の周波数は
$k-16$ の周波数に等しいので、k が16に
近づくにつれて低い周波数を表すことに
なる。

```
x = [0:16];
lx = [0:160];
x10 = [0:10:160];
for n = 0:15
fc = cos( 2*pi*x*n/16 );
fs = sin( 2*pi*x*n/16 );
if n > 8
nn = n-16;
else
nn = n;
end
lc = cos( 2*pi*lx*nn/160 );
ls = sin( 2*pi*lx*nn/160 );
subplot(16, 2, 2*n+1);
stem(x10, fc,'.' );
hold on;
plot(lx, lc, 'r');
hold off;
axis off;
axis( [0 160 -1 1] );
subplot(16, 2, 2*n+2);
stem(x10, fs,'.' );
hold on;
plot(lx, ls, 'r');
hold off;
axis off;
axis( [0 160 -1 1] );
end
```


W_Nの実部はcos, 虚部はsin

- 離散時間信号が実数値のとき、
  cosの成分（偶関数成分） ⇔ フーリエ係数の実部
  sinの成分（奇関数成分） ⇔ フーリエ係数の虚部

- 離散時間信号が虚数成分も持つ場合、
  虚数部におけるcosの成分（偶関数成分）
  ⇔ フーリエ係数の虚部
  虚数部におけるsinの成分（奇関数成分）
  ⇔ フーリエ係数の実部

回転子W_Nの性質

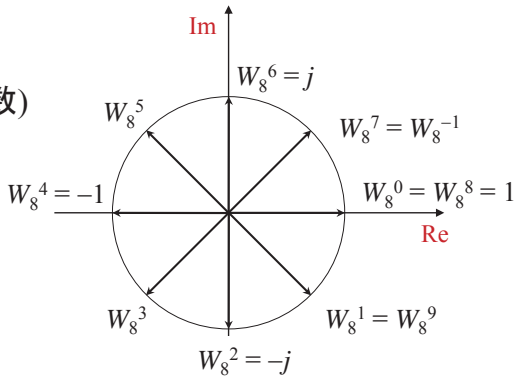

巡回性 (p は任意の整数)

$$W_N^{\,k} = W_N^{\,k+pN}$$

複素共役

$$(W_N^{\,k})^* = W_N^{\,-k} = W_N^{\,N-k}$$

直交性

$$\sum_{n=0}^{N-1} W_N^{nk} = \begin{cases} N & k=0 \\ 0 & k \neq 0 \end{cases}$$

$$\sum_{k=0}^{N-1} W_N^{nk} W_N^{n'k} = \begin{cases} N & n=n' \\ 0 & n \neq n' \end{cases}$$

練習問題
これらの式を証明せよ

練習問題

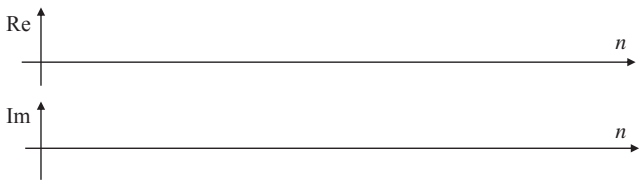

- 逆DFT

$$x(n) = \boldsymbol{DFT}^{-1}\{X(k)\} = \frac{1}{N}\sum_{k=0}^{N-1} X(k)\cdot W_N^{-nk}$$

について、N=16のとき、k=6に対する W_N^{-nk} の概形を図に描いてみよ。($0 \le n \le 15$)

$X(k)$ は、$x(n)$にどれだけのW_N^{-nk}の成分が含まれるか、を表していると言える

離散フーリエ変換・逆変換の行列表記

$$\begin{pmatrix} F(0) \\ F(1) \\ F(2) \\ F(3) \end{pmatrix} = \begin{pmatrix} e^0 & e^0 & e^0 & e^0 \\ e^0 & e^{-j\frac{2\pi}{4}} & e^{-j\frac{4\pi}{4}} & e^{-j\frac{6\pi}{4}} \\ e^0 & e^{-j\frac{4\pi}{4}} & e^{-j\frac{8\pi}{4}} & e^{-j\frac{12\pi}{4}} \\ e^0 & e^{-j\frac{6\pi}{4}} & e^{-j\frac{12\pi}{4}} & e^{-j\frac{18\pi}{4}} \end{pmatrix} \begin{pmatrix} f(0) \\ f(1) \\ f(2) \\ f(3) \end{pmatrix} = \begin{pmatrix} 1 & 1 & 1 & 1 \\ 1 & W_4^1 & W_4^2 & W_4^3 \\ 1 & W_4^2 & W_4^4 & W_4^6 \\ 1 & W_4^3 & W_4^6 & W_4^9 \end{pmatrix} \begin{pmatrix} f(0) \\ f(1) \\ f(2) \\ f(3) \end{pmatrix}$$

$$\begin{pmatrix} f(0) \\ f(1) \\ f(2) \\ f(3) \end{pmatrix} = \frac{1}{4} \begin{pmatrix} e^0 & e^0 & e^0 & e^0 \\ e^0 & e^{j\frac{2\pi}{4}} & e^{j\frac{4\pi}{4}} & e^{j\frac{6\pi}{4}} \\ e^0 & e^{j\frac{4\pi}{4}} & e^{j\frac{8\pi}{4}} & e^{j\frac{12\pi}{4}} \\ e^0 & e^{j\frac{6\pi}{4}} & e^{j\frac{12\pi}{4}} & e^{j\frac{18\pi}{4}} \end{pmatrix} \begin{pmatrix} F(0) \\ F(1) \\ F(2) \\ F(3) \end{pmatrix} = \frac{1}{4} \begin{pmatrix} 1 & 1 & 1 & 1 \\ 1 & W_4^{-1} & W_4^{-2} & W_4^{-3} \\ 1 & W_4^{-2} & W_4^{-4} & W_4^{-6} \\ 1 & W_4^{-3} & W_4^{-6} & W_4^{-9} \end{pmatrix} \begin{pmatrix} F(0) \\ F(1) \\ F(2) \\ F(3) \end{pmatrix}$$

例：矩形パルスのDFT

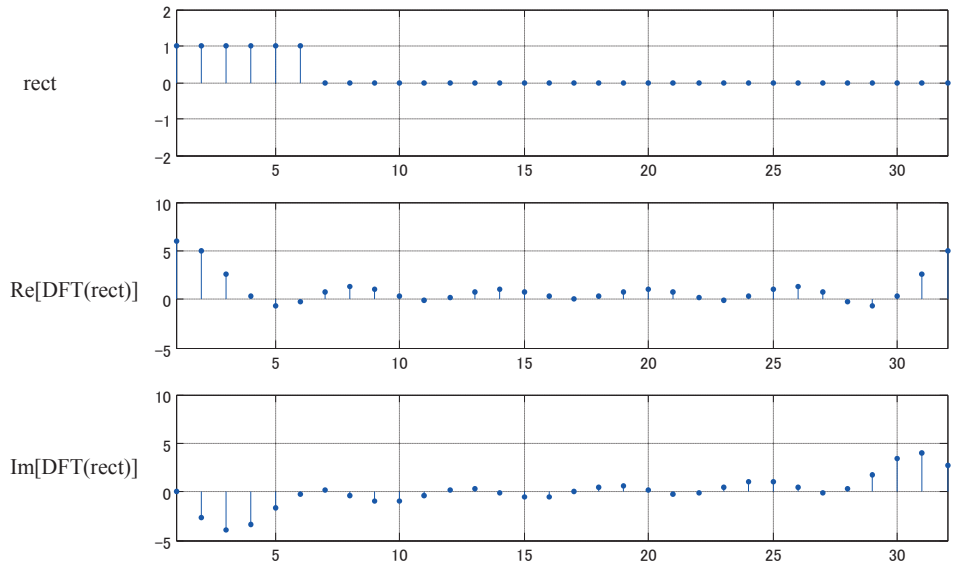

```
rect([1:32]) = 0;
rect([1:6]) = 1;
stem( rect, '.' ); axis( [1, 32, -2, 2 ] ); grid;
fr = fft(rect);
stem( real(fr), '.' ); axis( [1, 32, -5, 10 ] ); grid;
stem( imag(fr), '.' ); axis( [1, 32, -5, 10 ] ); grid;
```

例：矩形パルスのDFT 振幅と位相

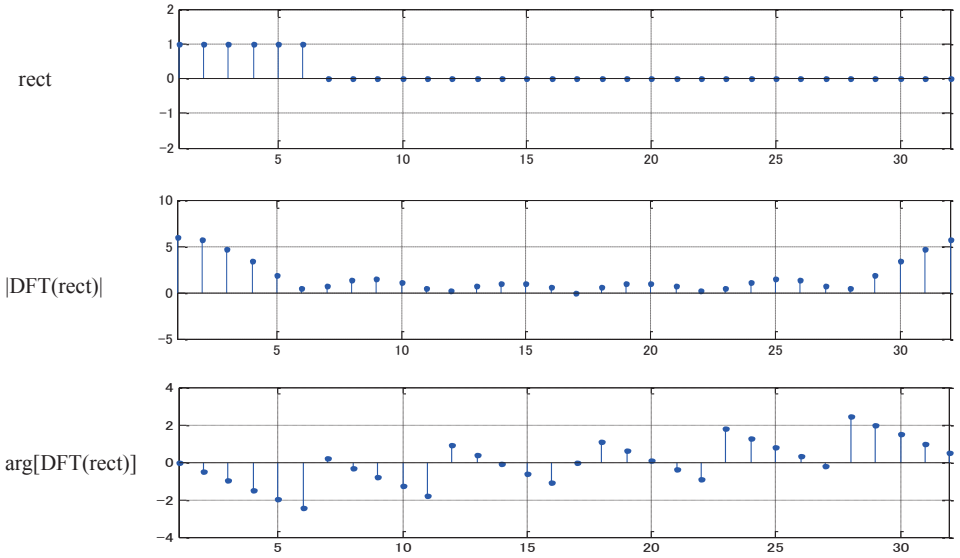

```
stem( abs(fr), '.' ); axis( [1, 32, -5, 10 ] ); grid;
stem( angle(fr), '.' ); axis( [1, 32, -4, 4 ] ); grid;
```

例：矩形パルスのDFT 周波数成分の並べ替え

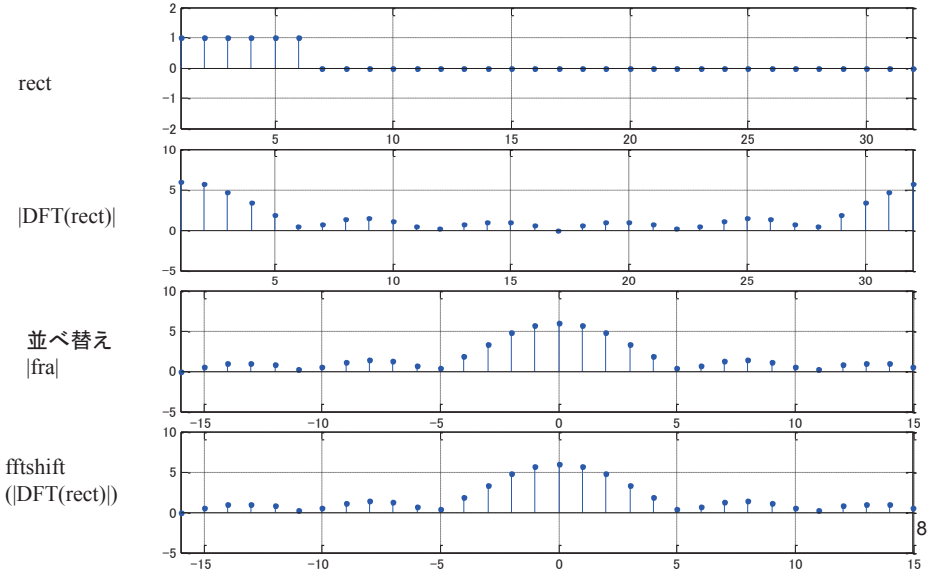

```
stem( rect, '.' ); axis( [1, 32, -2, 2 ] ); grid;
fra = [fr([17:32]),fr([1:16])];
x32 = [-16:15];
stem( x32, abs(fftshift(fr)), '.' );
axis( [-16, 15, -5, 10 ] ); grid;
stem( x32, abs(fra), '.' );
axis( [-16, 15, -5, 10 ] ); grid;
```

例2：

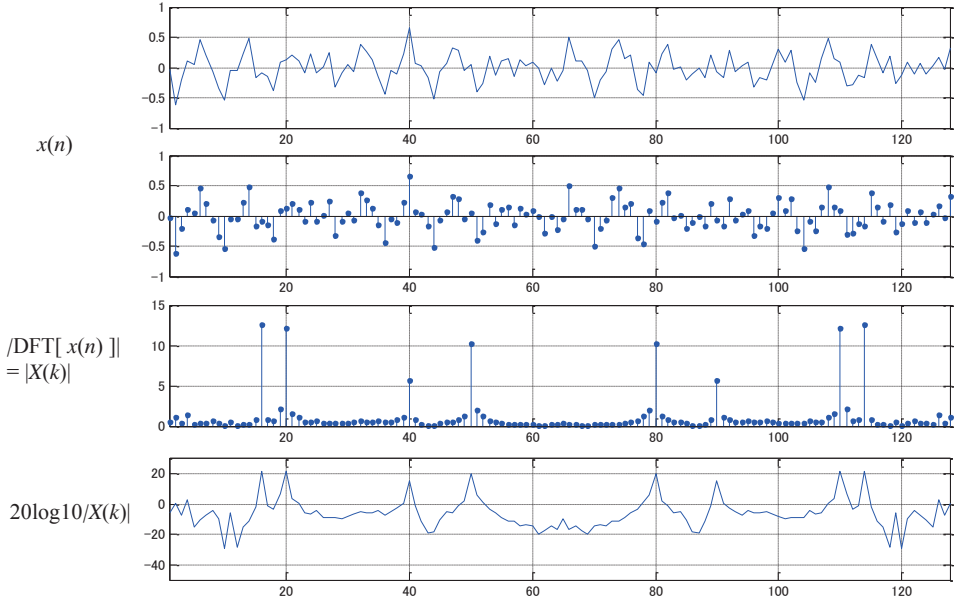

音声信号のDFT

```
ring = wavread('ring.wav');
ri = ring([1:128]);
plot( ri ); axis( [1, 128, -1, 1 ] ); grid;
stem( ri, '.' ); axis( [1, 128, -1, 1 ] ); grid;
fri = fft(ri);
stem( abs(fri), '.' ); axis( [1, 128, 0, 15 ] ); grid;
plot( 20*log10(abs(fri)) ); axis( [1, 128, -50, 30 ] ); grid;
```

例2：

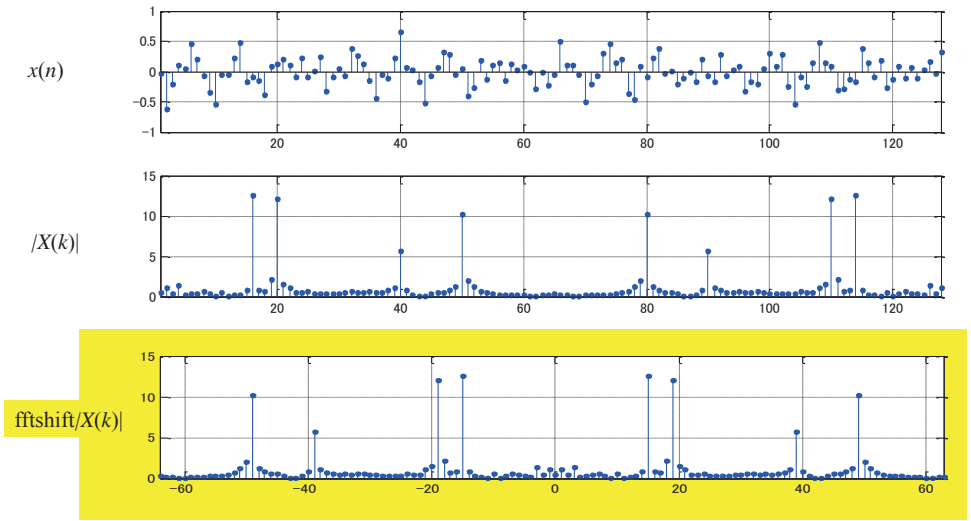

音声信号のDFT 周波数成分の並べ替え

```
x = [-64:63];
stem( x, fftshift(abs(fri)), '.' );
axis( [-64, 63, 0, 15 ] ); grid;
```

例2：音声信号のDFT 強い周波数成分

```
>> angle( fri(16) )
ans =
   2.7592
>> c16a = cos( 2 * pi * 15 / 128 * [1:128] + 2.7592 ) * 0.5;
>> plot(c16a, 'r' );
>> hold on;
>> stem( ri, '.' ); axis( [1, 128, -1, 1 ] ); grid;
>> hold off;
>> angle( fri(20) )
ans =
   1.1151
>> c20a = cos( 2 * pi * 19 / 128 * [1:128] + 1.1151 ) * 0.5;
>> plot(c20a, 'r' );
>> hold on;
>> stem( ri, '.' ); axis( [1, 128, -1, 1 ] ); grid;
```

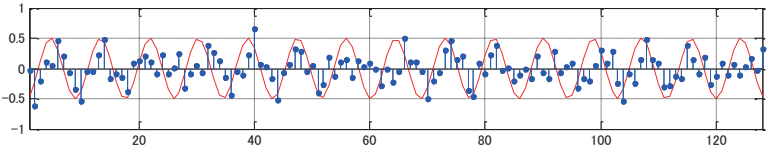

$\cos\{\frac{2\pi \cdot 15k}{128} + \phi(X(15))\}$
と重ねて表示

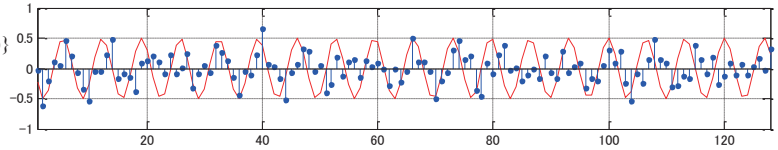

$\cos\{\frac{2\pi \cdot 19k}{128} + \phi(X(19))\}$
と重ねて表示

例2：音声信号のDFT 短いデータに0を挿入

```
ri80 = ri([1:80]);
stem( ri80, '.' ); axis( [1, 128, -1, 1 ] ); grid;
ri80([81:128]) = 0;
stem( ri80, '.' ); axis( [1, 128, -1, 1 ] ); grid;
fri80 = fft(ri80);
stem( abs(fri80), '.' ); axis( [1, 128, 0, 15 ] ); grid;
```

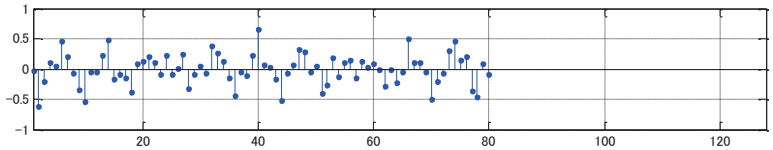

$x(n)$
$n = 1 \ldots 80$

$x(n)$に0を付加
$\rightarrow x'(n)$
$n = 1 \ldots 128$

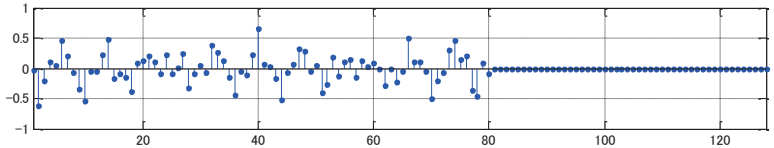

$|X'(k)|$

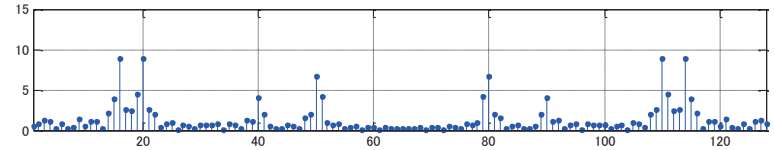

$|X(k)|$

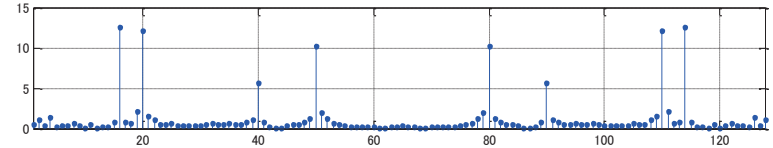

例2：音声信号のDFT 標本化周期を調整

```
xi = [0:127] * 79 / 127 + 1;
ipr = interp1( ri80([1:80]), xi );
stem( ipr, '.' ); axis( [1, 128, -1, 1 ] ); grid;
axis( [1, 80, 0, 15] );
```

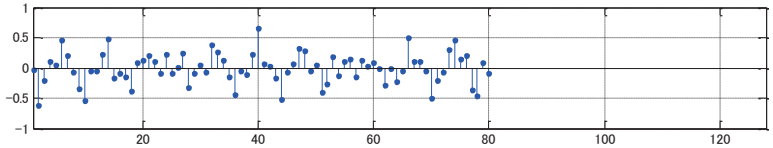

$x(n)$
$n = 1 \ldots 80$

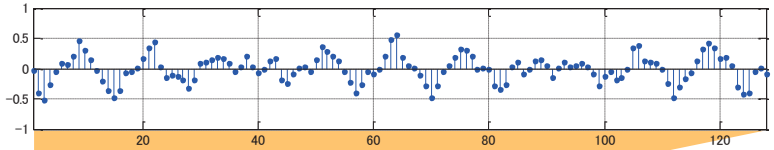

$x(n)$ $n = 1 \ldots 80$
の標本化間隔を調整してデータ長を128とした　$x''(n)$

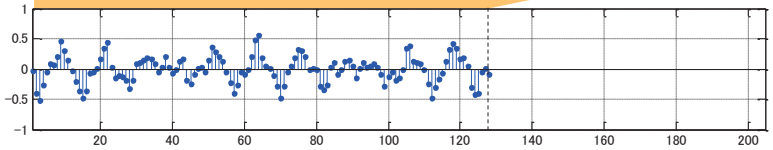

例2：音声信号のDFT 標本化周期を調整

```
fipr = fft( ipr );
stem(abs(fipr), '.' ); axis( [1, 128, 0, 15] ); grid;
axis( [1, 80, 0, 15] );
fri80 = fft(ri80([1:80]));
stem( abs(fri80), '.'); axis( [1, 80, 0, 15] ); grid;
```

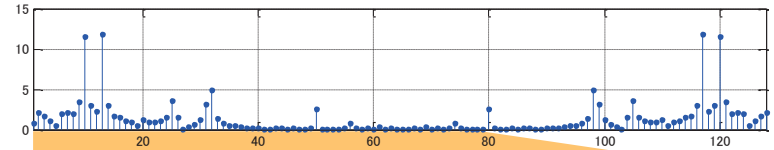

128点DFT
$|\,\mathrm{DFT}\{\,x''(n)\,\}|$
$= |\,X''(k)\,|$
$k = 1 \ldots 128$

$|\,X''(k)\,|$
$k = 1 \ldots 80$

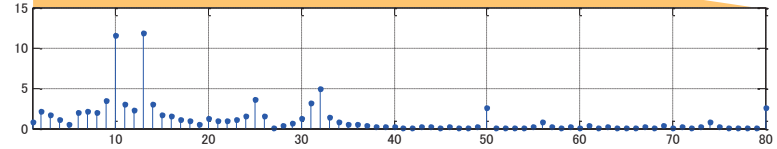

$|\,X(k)\,|$

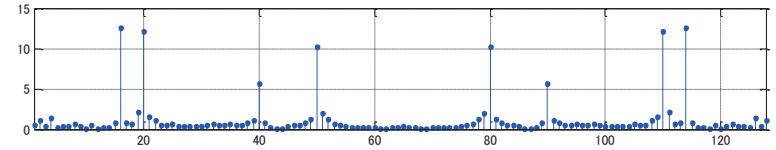

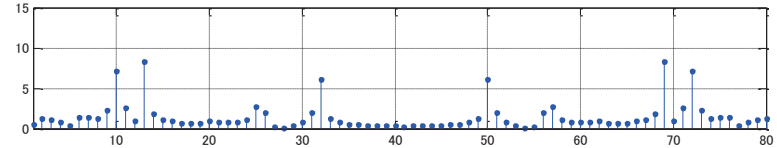

80点DFT
$|\,\mathrm{DFT}\{\,x(n)\,\}|$
$k = 1 \ldots 80$

循環推移

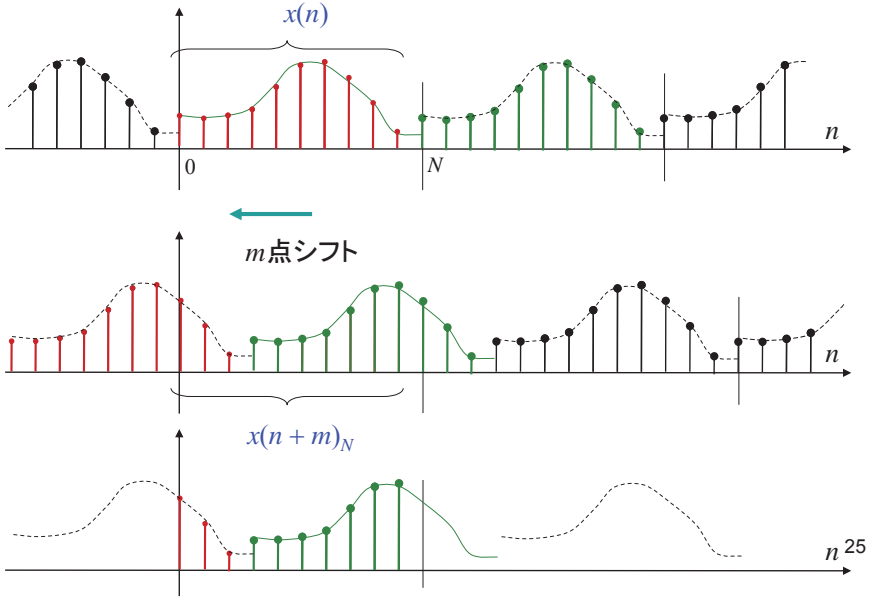

循環推移定理 $\mathrm{DFT}\{x(n+m)_N\} = W_N^{-km}\,\mathrm{DFT}\{x(n)\}$

循環畳込み

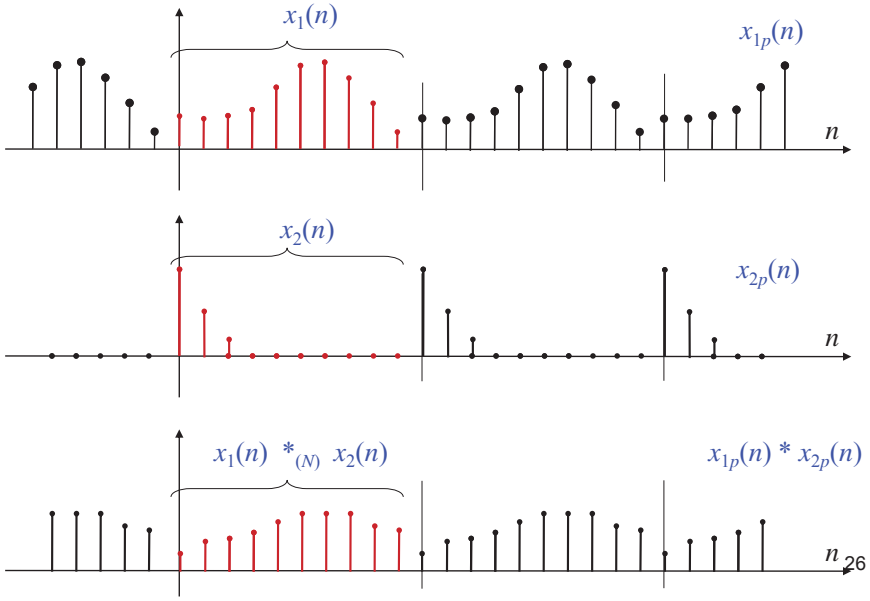

循環畳込み定理

- 系列長Nの信号 $x_1(n)$ と $x_2(n)$ の循環畳込みを以下の式で定義する

$$y(n) = x_1(n) *_{(N)} x_2(n) = \left\{ \sum_{l=0}^{N-1} x_{1p}(l) x_{2p}(n-l) \right\} P_N(n)$$

ただし

$$P_N(n) = \begin{cases} 1 & 0 \le n < N \\ 0 & \text{otherwise} \end{cases}$$

- このとき

$$DFT\{y(n)\} = DFT\{x_1(n) *_{(N)} x_2(n)\} = DFT\{x_1(n)\} \cdot DFT\{x_2(n)\}$$

→2つの離散信号の循環畳込みのDFTは、それぞれのDFTの積に一致する

循環畳込み定理（周波数領域）

- 系列長Nの信号 $x_1(n)$ と $x_2(n)$ の積のDFTは、

$$Y(k) = DFT\{x_1(n) \cdot x_2(n)\} = \frac{1}{N} \left\{ \sum_{m=0}^{N-1} X_{1p}(m) X_{2p}(k-m) \right\} P_N(k)$$

ただし $X_{qp}(k)$ は $X_q(k)$ を周期Dで並べて周期関数としたもの（$q = 1, 2$）であり、

$$X_q(k) = DFT\{x_q(n)\}$$

→2つの離散信号の積のDFTは、それぞれのDFTの循環畳込みに一致する

まとめ：離散フーリエ変換と連続信号

- 連続時間領域でのサンプリング間隔　T
- サンプル数　N
- 連続系の周波数領域でのサンプリング間隔　ω_p

→

■　連続時間領域で周期 T_p の周期関数として扱われる

■　$T_p = N\,T$

■　$f(n) = f(\,nT\,)$

$F(k) = F(\,k\omega_p\,)$

■　$\omega_p = 2\pi\,/\,T_p$

■　周波数のサンプリング間隔　$f_p = 1/T_p = 1\,/\,(NT)$

■　最高周波数　$N/2$ は

$(N/2)\,(1/T_p) = 1/(2T)$ Hz　cf. サンプリング定理

例：　$N = 1000$, $T = 10$ ms のとき、

$T_p = 10$ s

サンプリング周波数は　$1/T = 100$Hz

$\omega_p = 2\,\pi\,/\,10$ rad/s

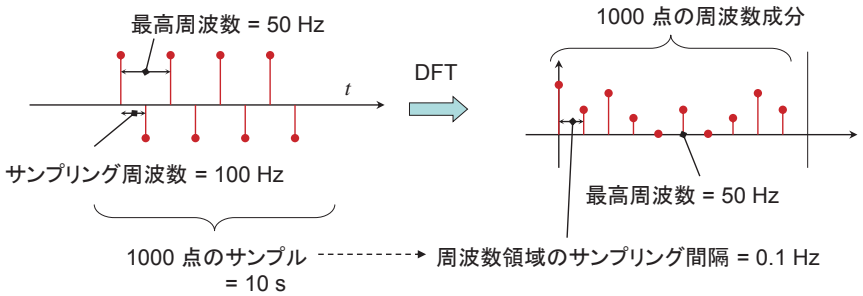

$F(k)$は、角周波数　$0.2\,\pi\,k$　[rad/s] の成分を表す、

周波数　$0.1\,k$ [Hz] の成分を表す

最高周波数　$k = N/2$ は 50Hz